Prova de Matemática

Nome:
Data:

1. Imagina um conjunto.
   Desenha êste conjunto.

2.

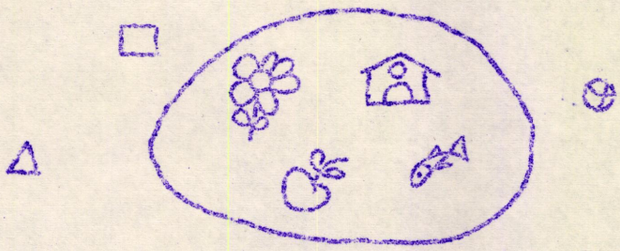

Escreva o nome dos elementos dêste conjunto:

3.

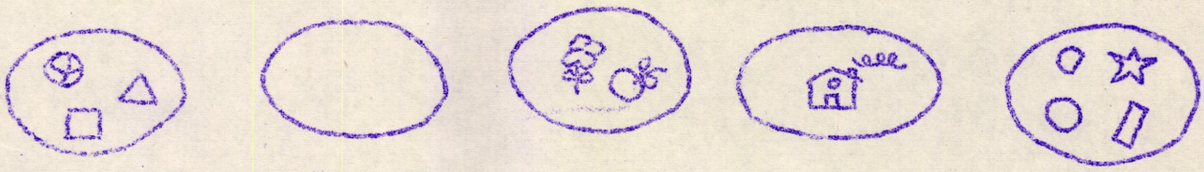

Marca com uma cruz o conjunto unitário.
   Passa uma linha em volta do conjunto vazio.

4.

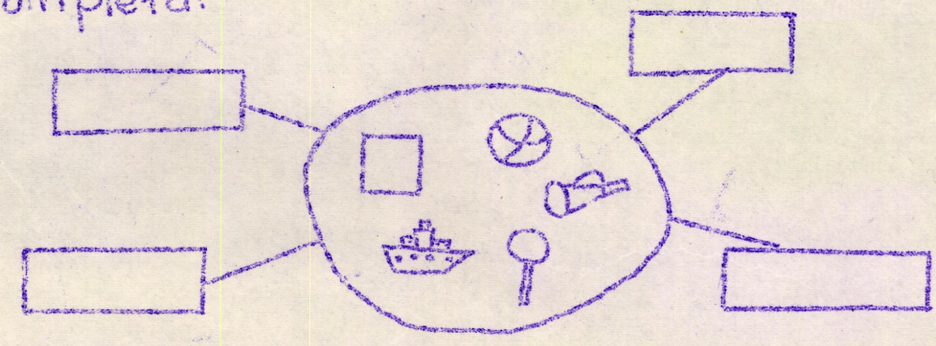

Completa:

Prova de Matemática

Nome:
Data:

1. Imagina um conjunto.
   Desenha êste conjunto.

2.

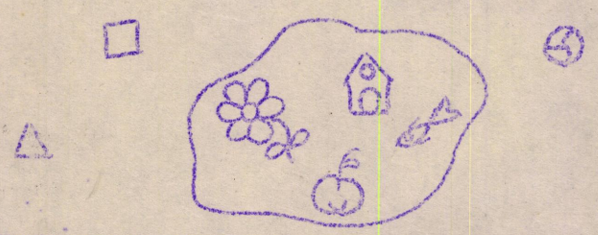

Escreva o nome dos elementos dêste conjunto:

3.

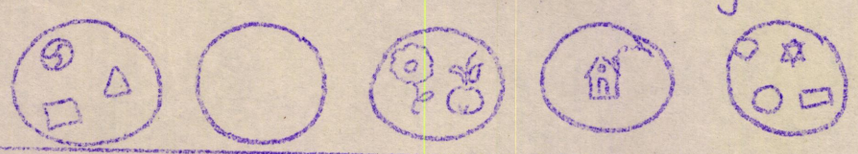

Marca com uma cruz o conjunto unitário.
   Passa uma linha em volta do conjunto vazio.

4.

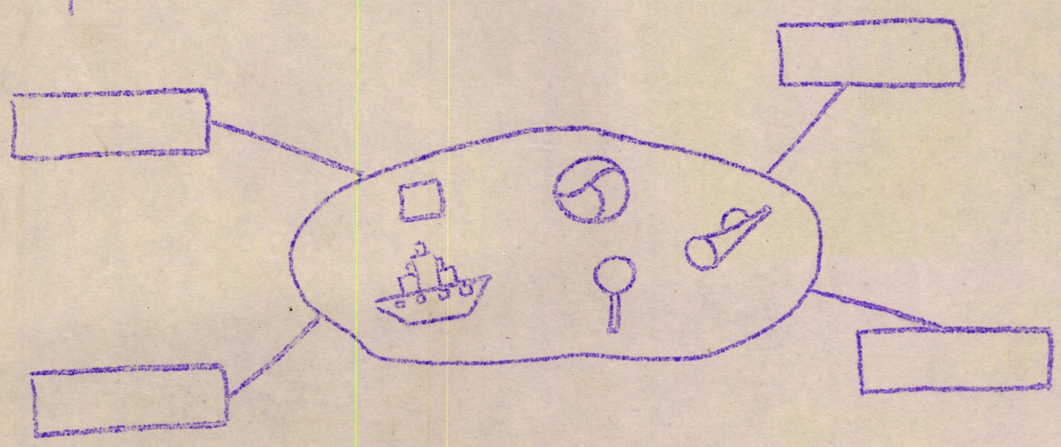

Completa:

10.

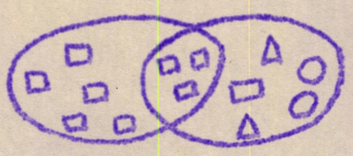

Eu tenho dois conjuntos.
Um é de quadrados.
O outro é de blocos vermelhos.

Responda:
Porque os quadrados vermelhos ficam no meio?

11.

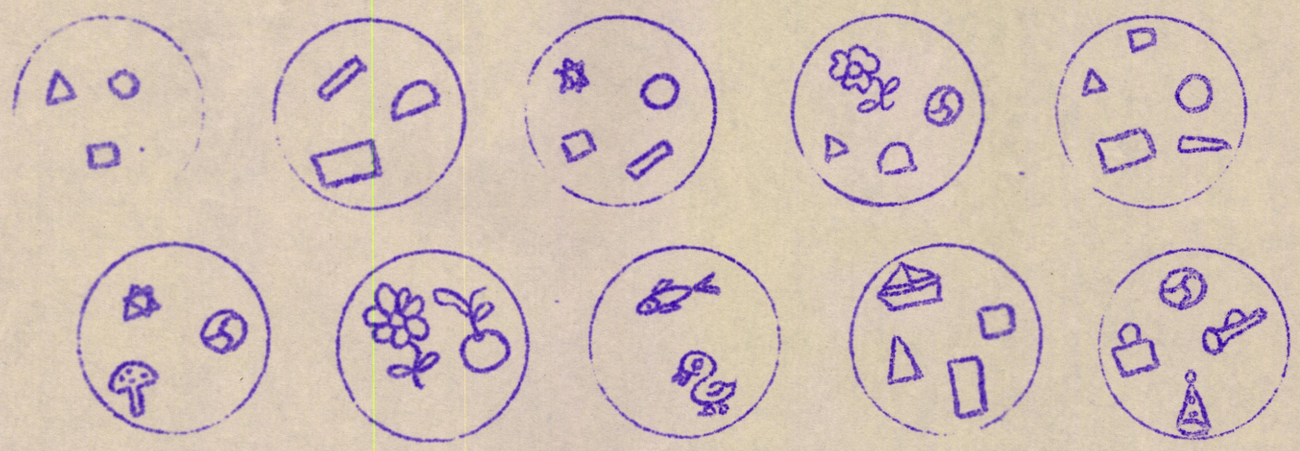

Vamos ligar os conjuntos que tem o mesmo número de elementos?

12.

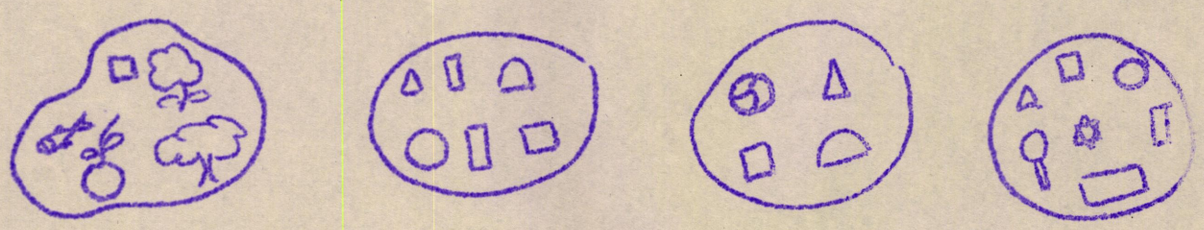

Pinta o conjunto que possui maior número de elementos.
Faze uma cruz no conjunto que possui menor número de elementos.

13.

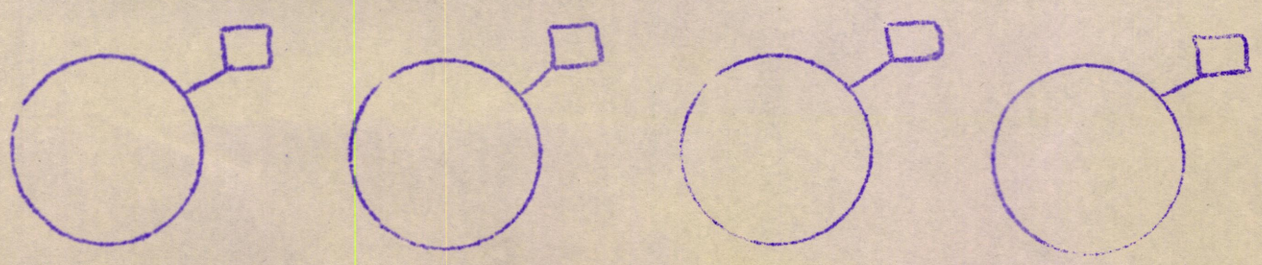

Desenha os elementos em ordem crescente: